Числовой ряд.

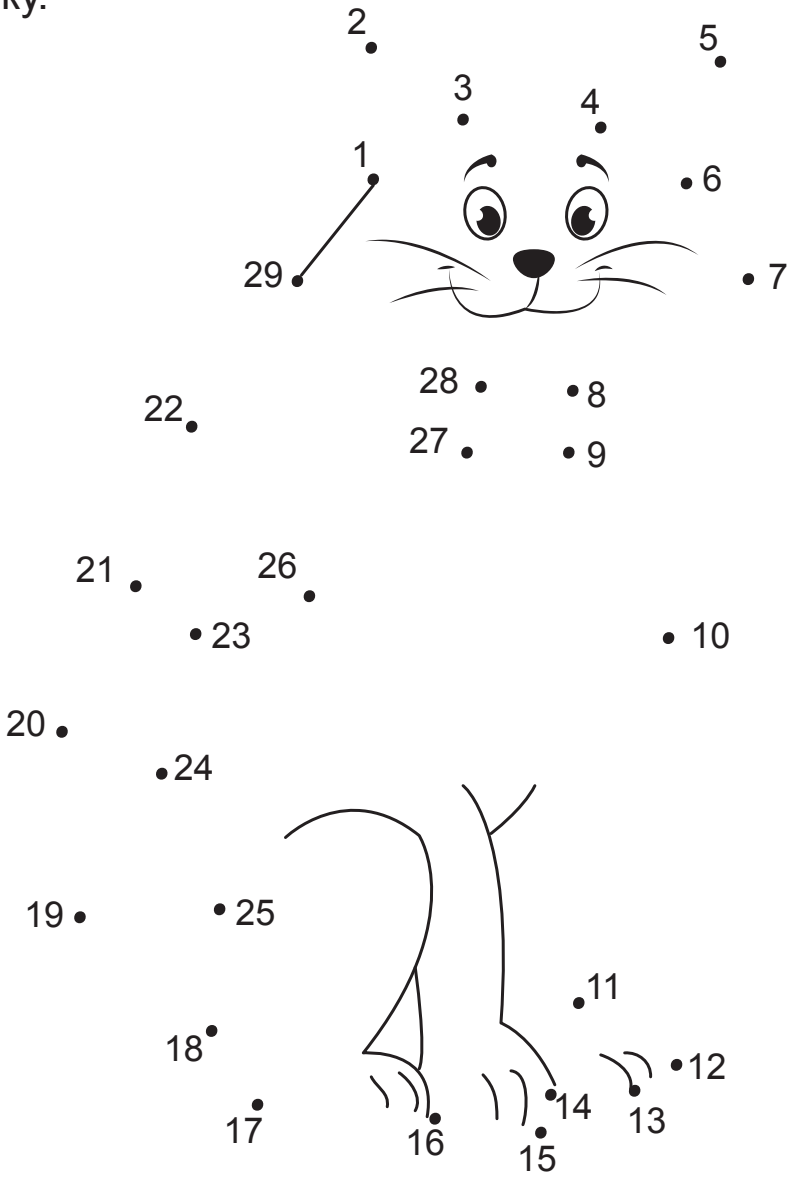

Соедини точки последовательно по числам в порядке возрастания. Раскрась получившуюся картинку.

Числа от 1 до 100.

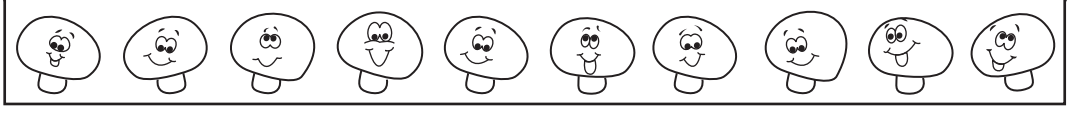

Впиши недостающие числа в каждом ряду. Назови числа в серых клеточках.

1									10
11									20
21									30
31									40
41									50
51									60
61									70
71									80
81									90
91									100

Количественный счёт.

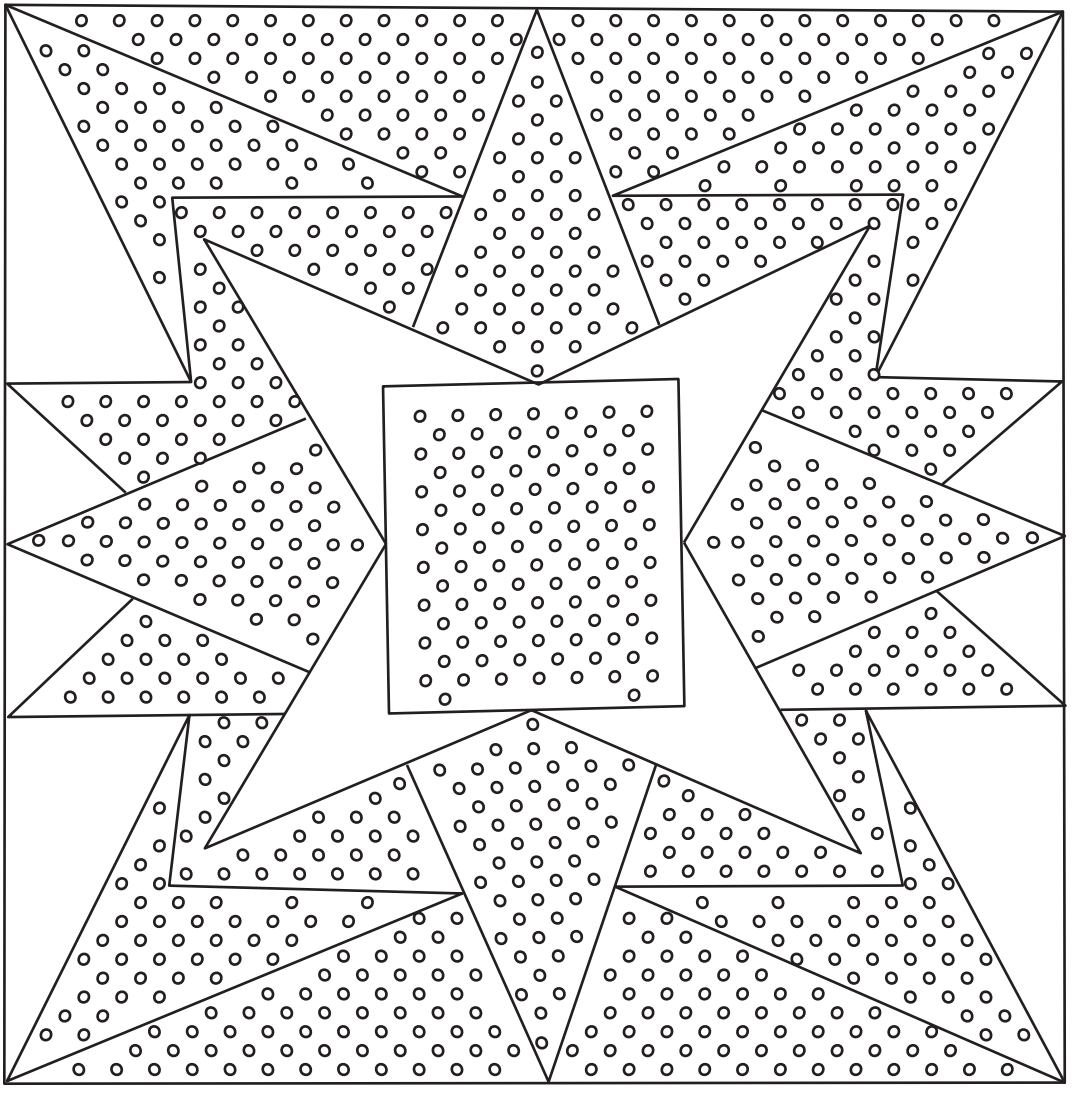

❀ Раскрась фигуры в соответствии с количеством расположенных в них кружков:
20 – синий, 30 – оранжевый, 40 – зелёный,
50 – красный, 60 – голубой, 100 – жёлтый.

Счёт десятками.

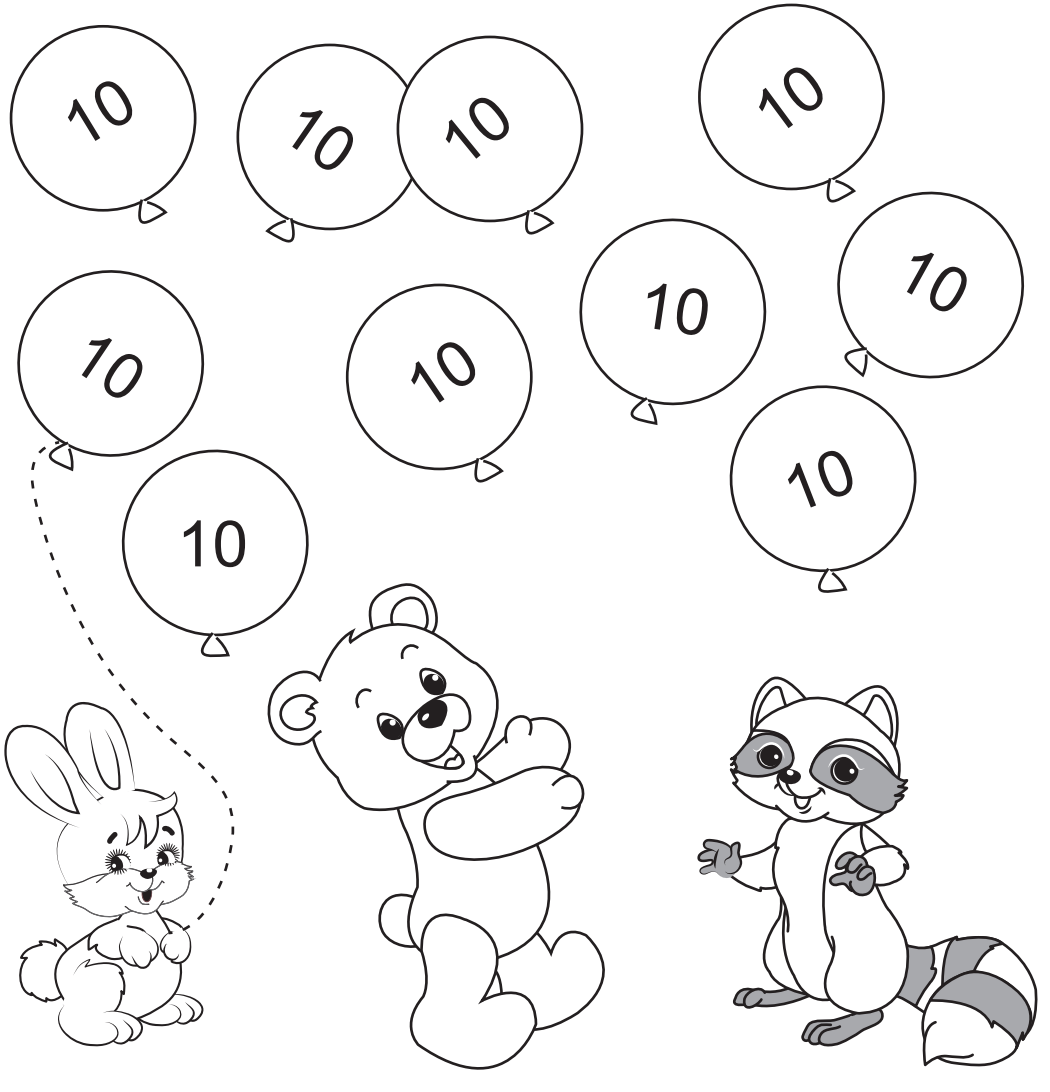

❀ Один шарик стоит 10 монет. У мишутки больше всех денег, а у зайки и енота – поровну. Нарисуй ниточки шариков так, чтобы все шарики были куплены зверятами.

Порядковый счёт.

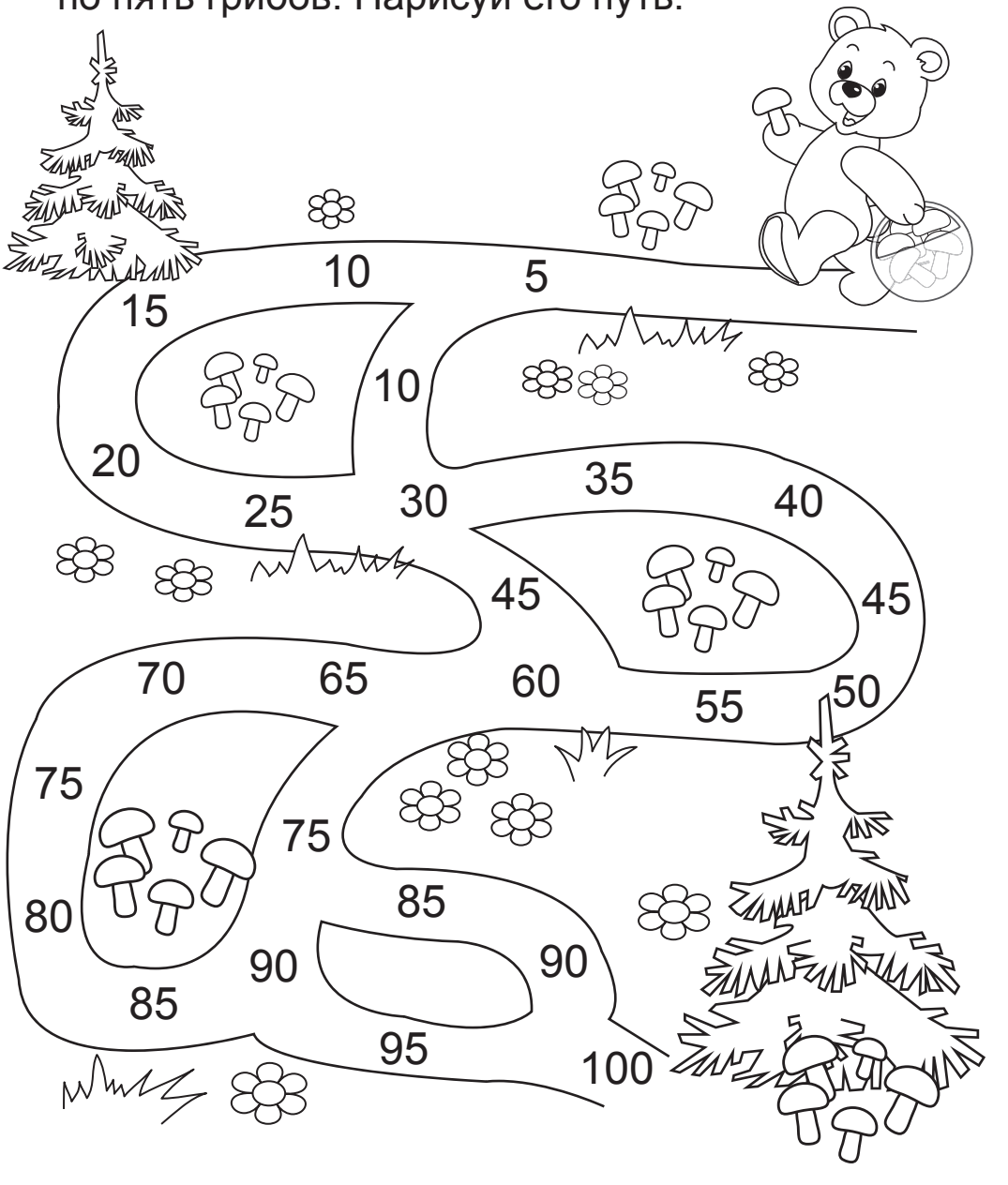

Мишутка идёт по тропинке, добавляя в корзинку по пять грибов. Нарисуй его путь.

Числовая последовательность.

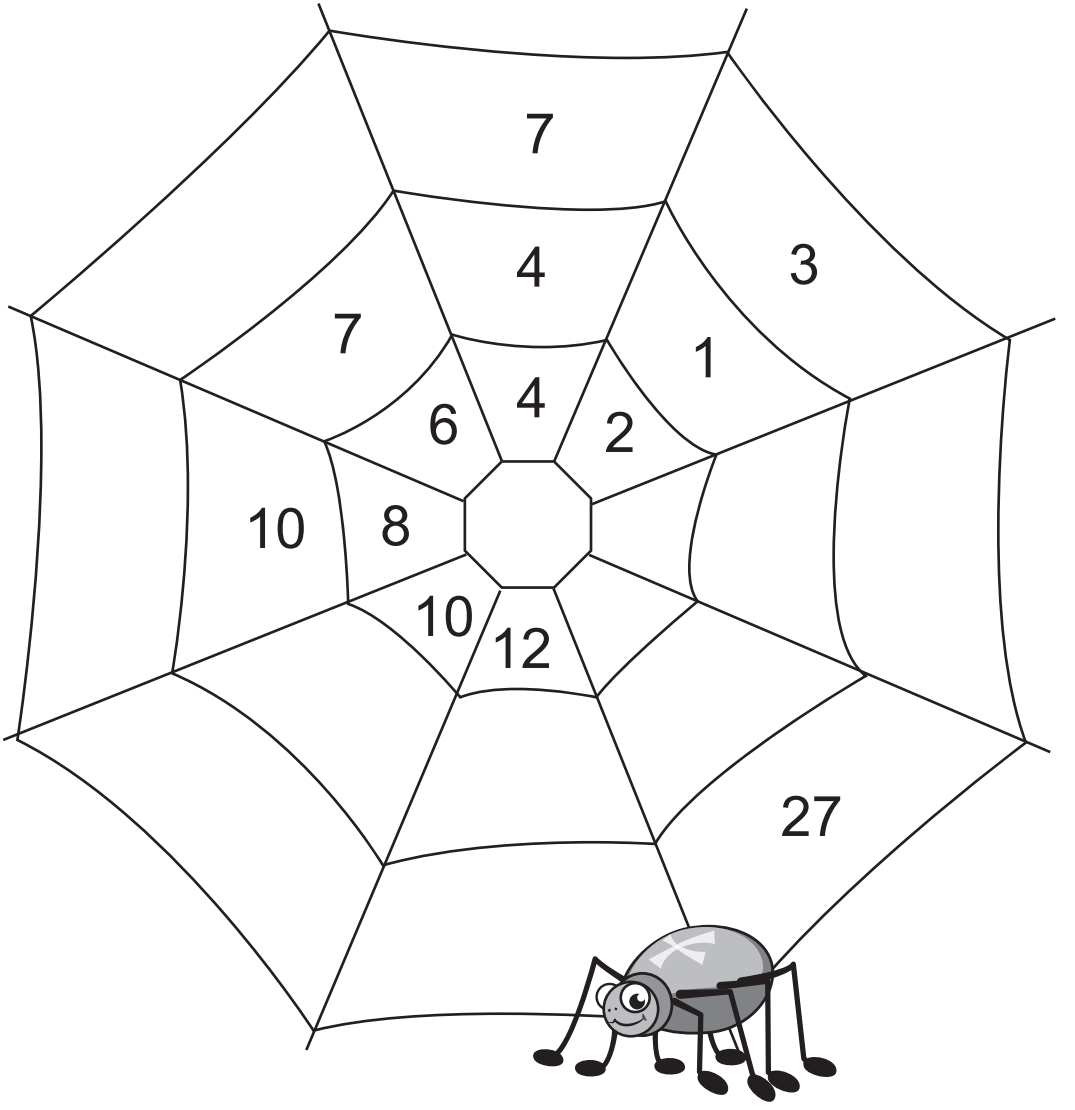

❀ Установи закономерность, по которой паучок плетёт свою паутину. Впиши недостающие числа.

Время и деньги.

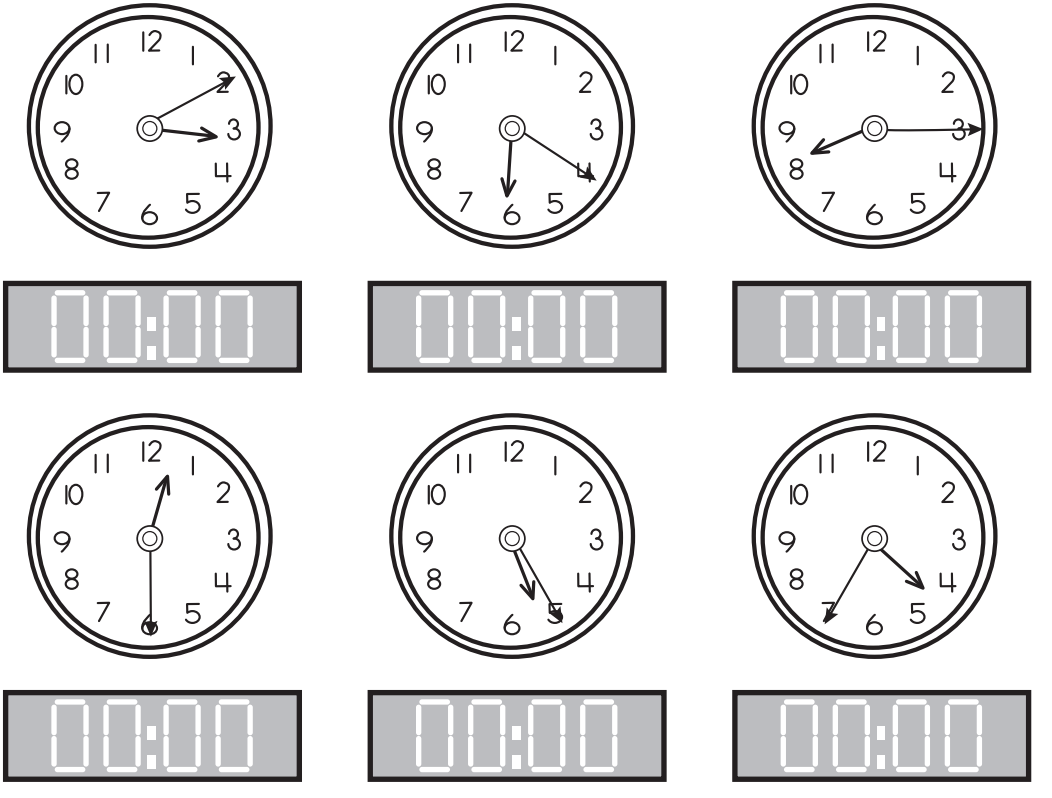

✿ Установи на электронных часах время, которое показывают механические часы.

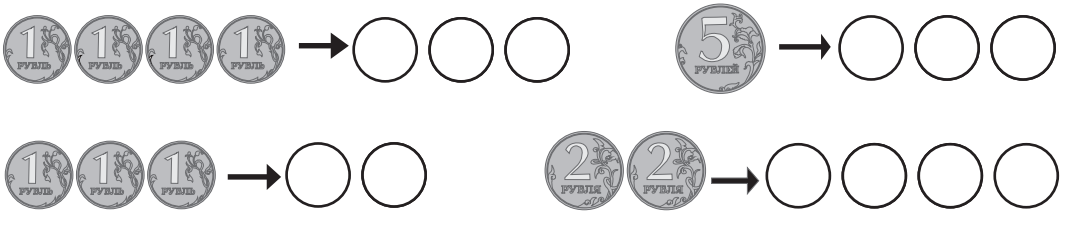

✿ Впиши цифры в кружки так, чтобы количество монет изменилось, а количество денег осталось прежним.

Содержание

Числовой ряд.....1
Числа от 1 до 100.....2
Количественный счёт.....3
Счёт десятками.....4
Порядковый счёт.....5
Числовая последовательность.....6
Время и деньги.....7
Головоломки.....8
Устный счёт.....9
Состав двузначных чисел.....10
Сложение и вычитание в пределах 100.....11
Сложение и умножение в пределах 100.....17
Деление.....18
Арифметические действия.....19
Порядок действий.....26
Геометрические фигуры.....28